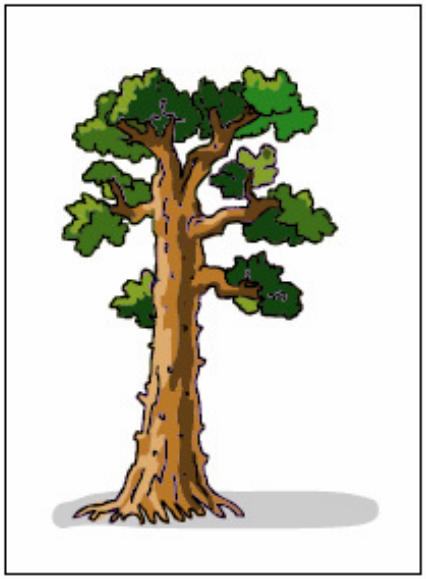

Welches Bild wurde um 90° nach rechts gedreht?

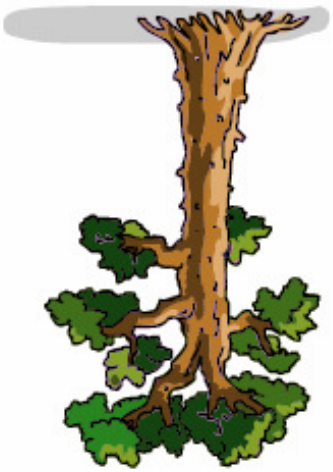

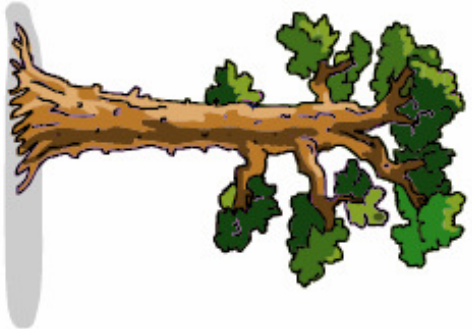

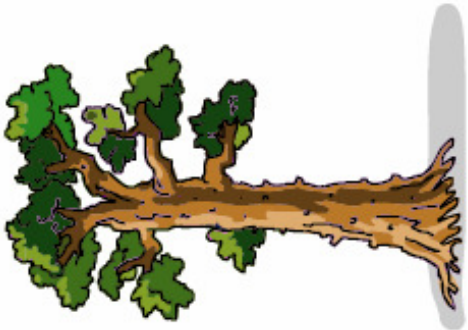

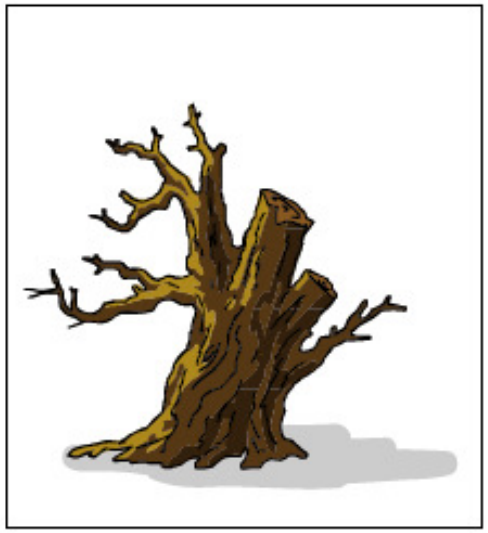

Welches Bild wurde um 90° nach rechts gedreht?

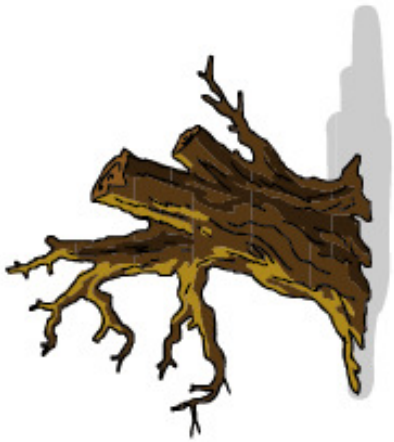

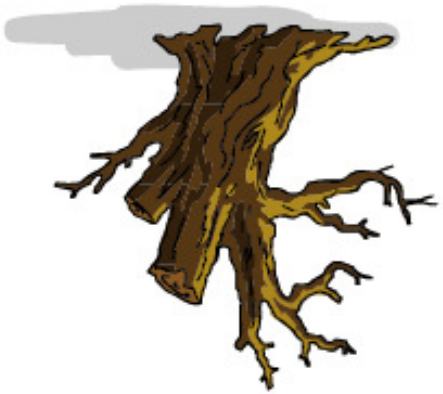

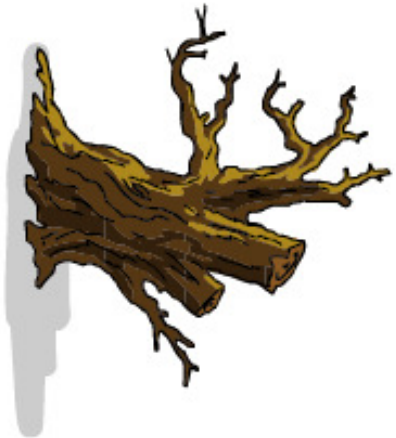

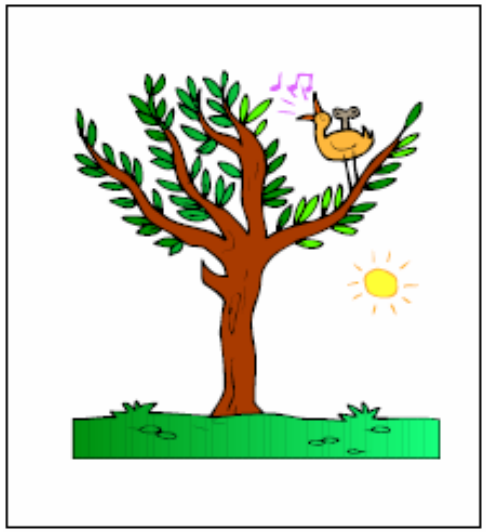

Welches Bild wurde um 90° nach rechts gedreht?

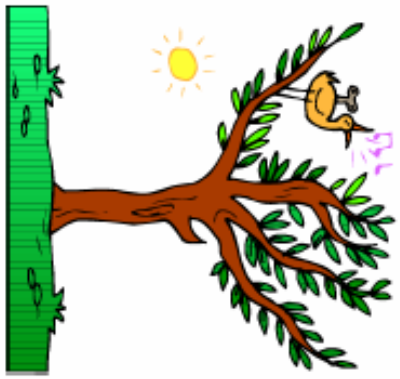

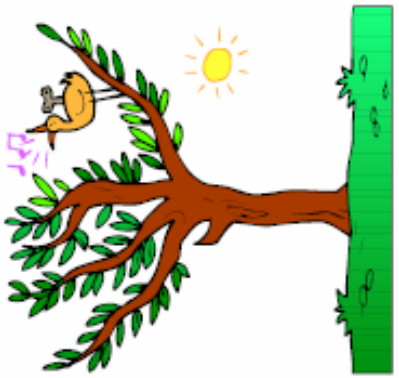

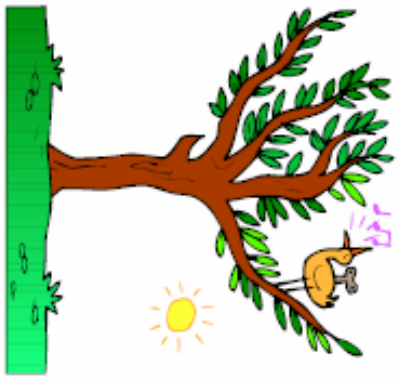

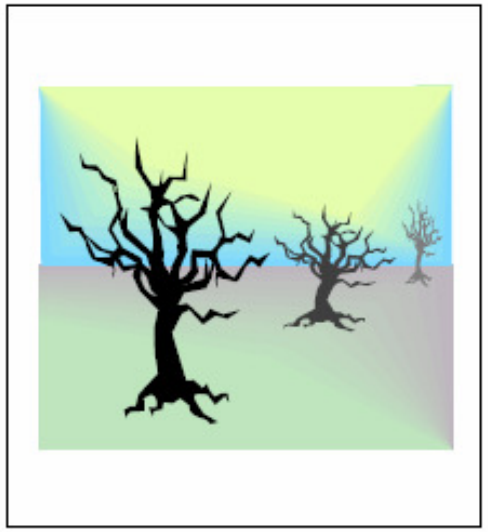

Welches Bild wurde um 90° nach rechts gedreht?

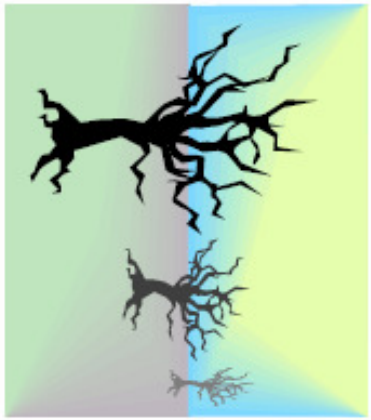

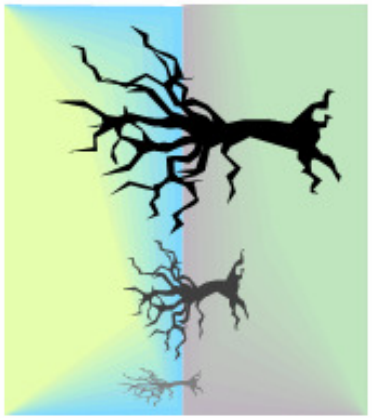

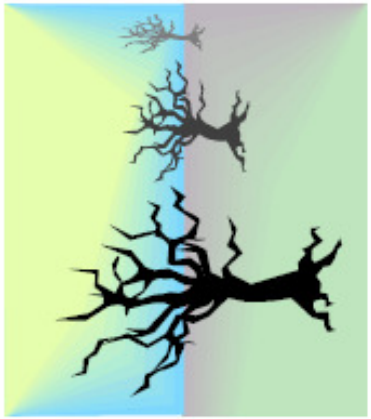

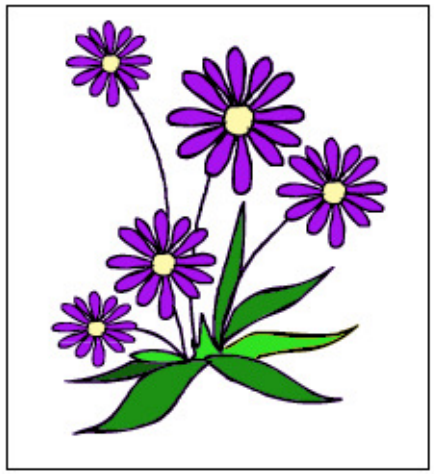

Welches Bild wurde um 90° nach rechts gedreht?

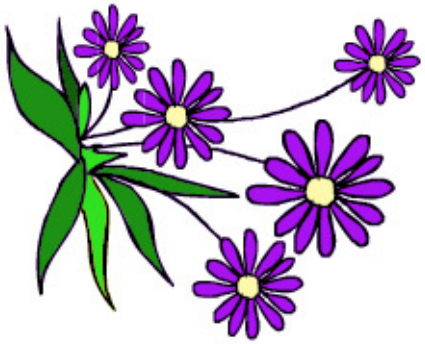

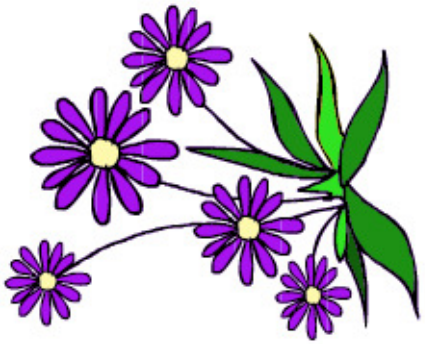

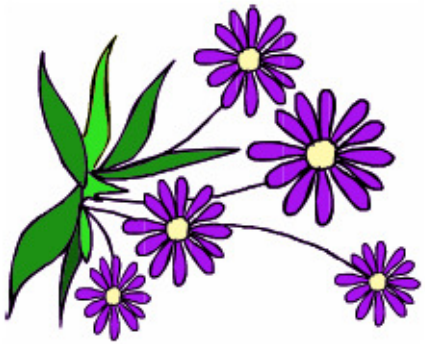

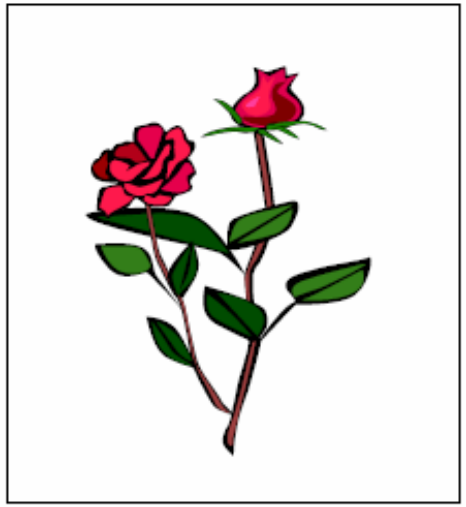

Welches Bild wurde um 90° nach rechts gedreht?

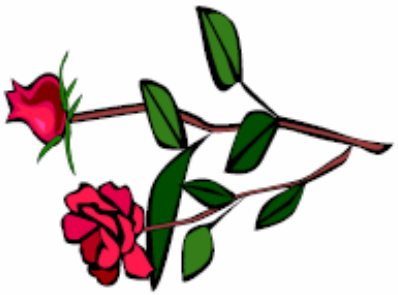

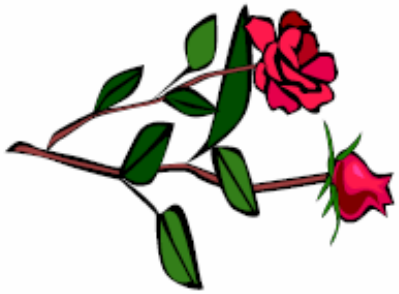

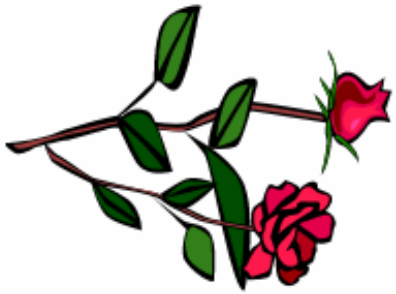